# Welche Teilstücke ergeben das Bild?

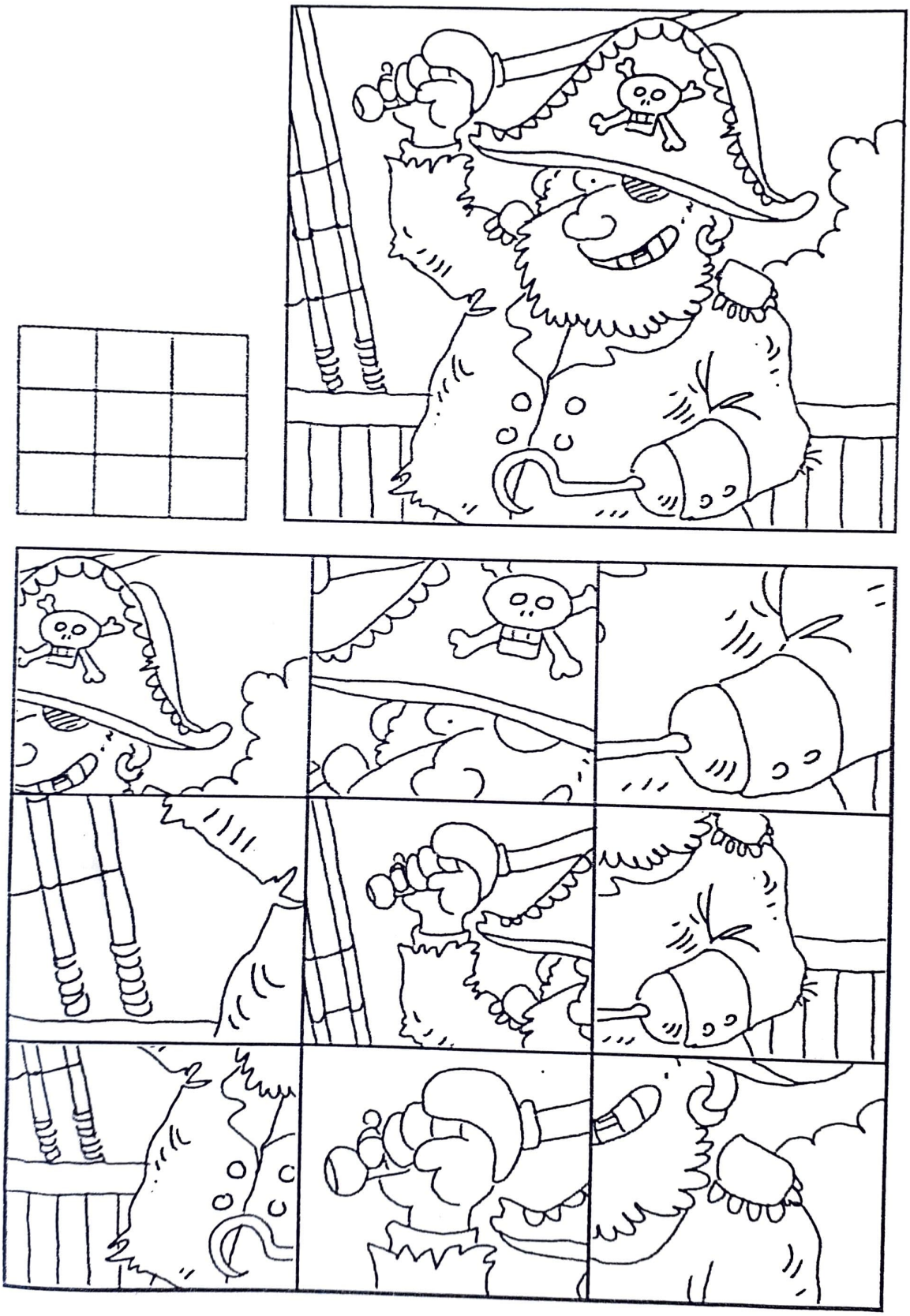

Von den Bildteilen brauchst du 4 Stück, um das richtige Bild zu erhalten. Welche? Kreuze die Felder an.

# Würfel drehen

Diese Würfel werden jeweils um eine Seite in die gleiche Richtung gedreht.
Wie sehen die vierten Bilder der Würfel aus? Zeichne ein.

a)

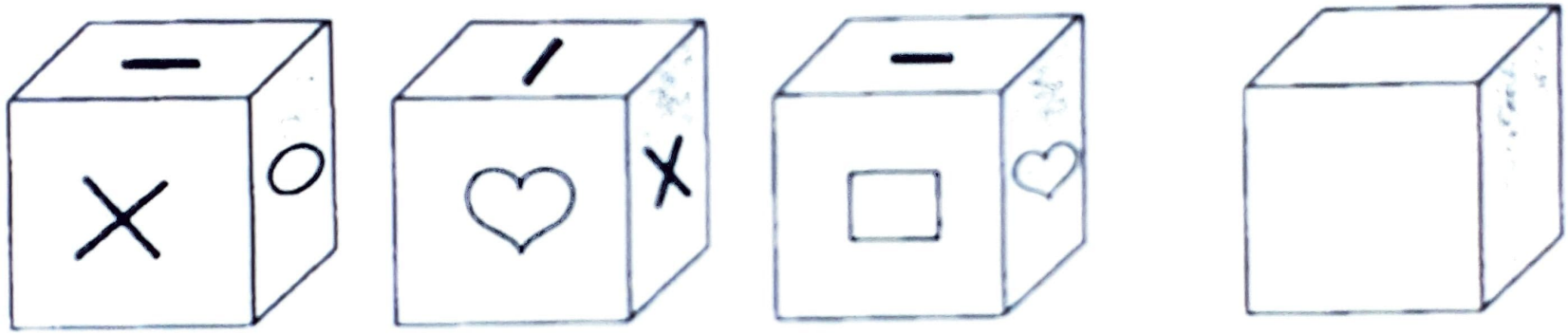

b)

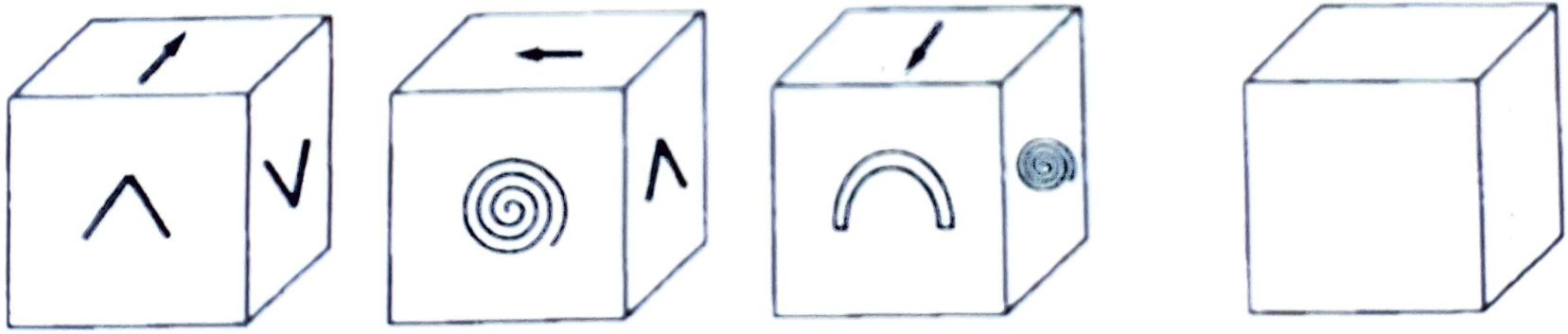